NOMBRE:

# EJERCICIOS DE LÓGICA 2

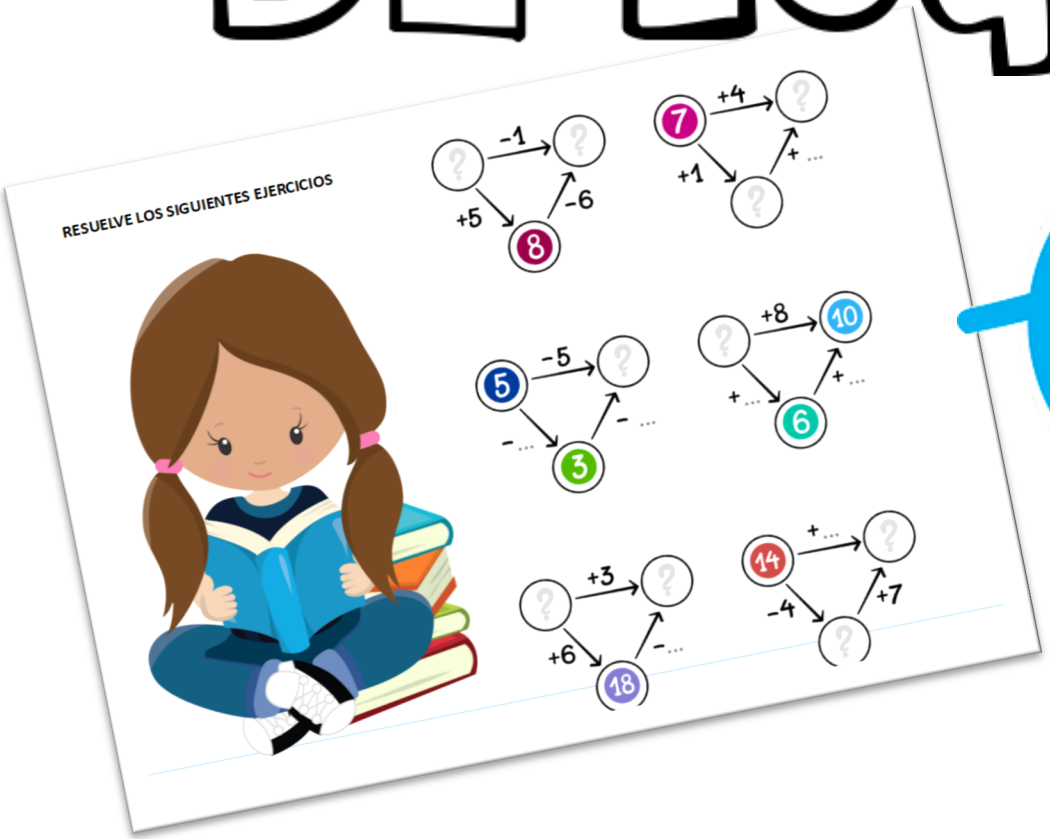


ChannelKIDS
innovando en un clic

NOMBRE:

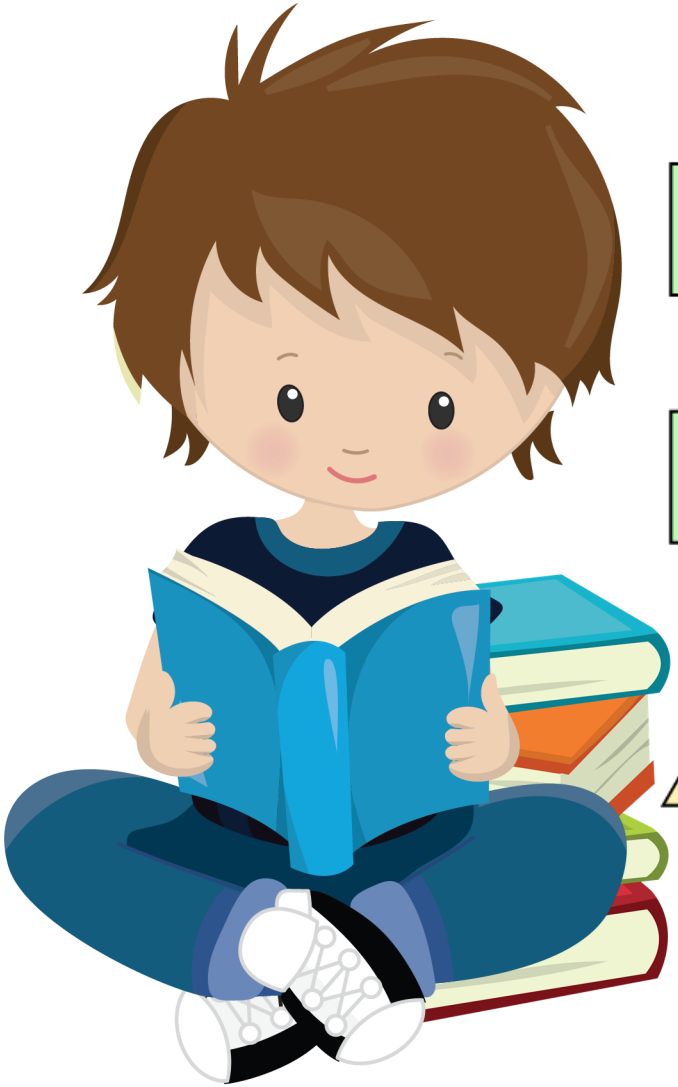

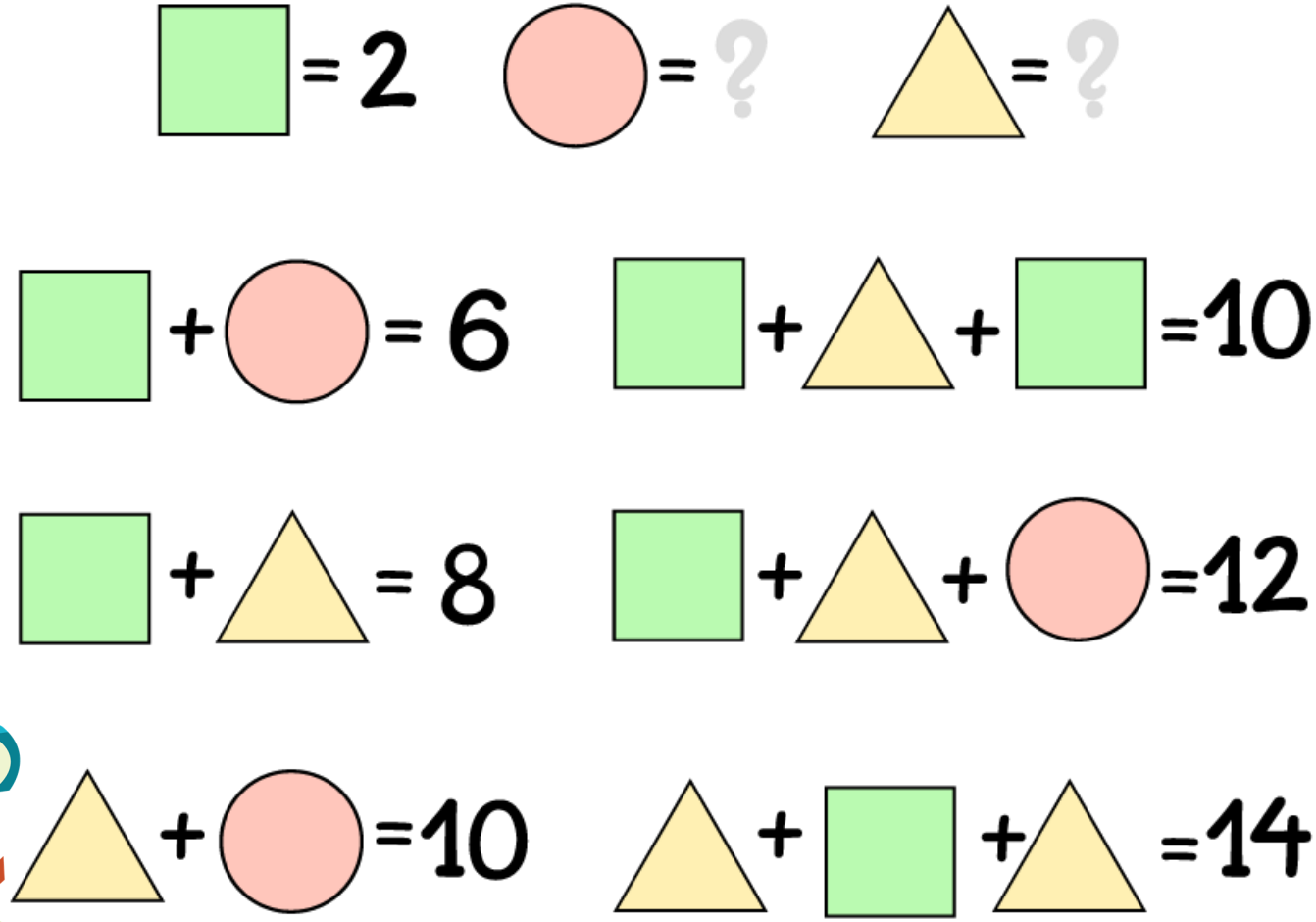

**RESUELVE LOS SIGUIENTES EJERCICIOS**

NOMBRE:

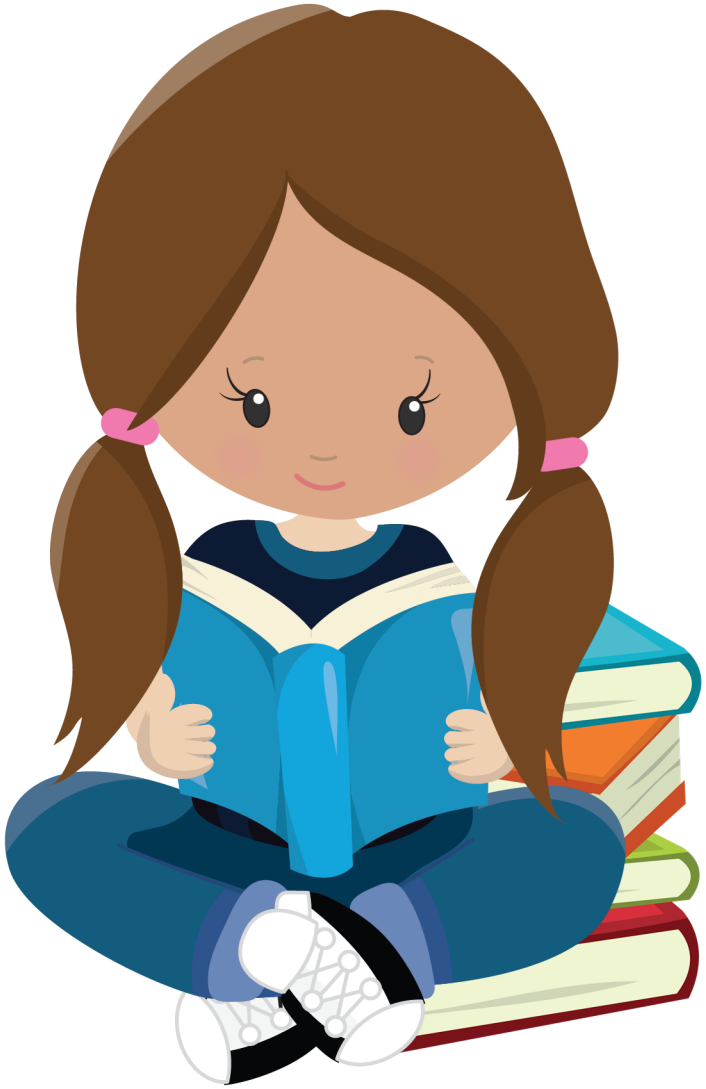

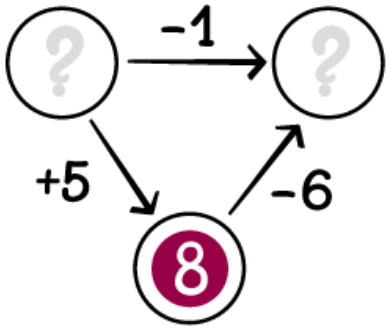

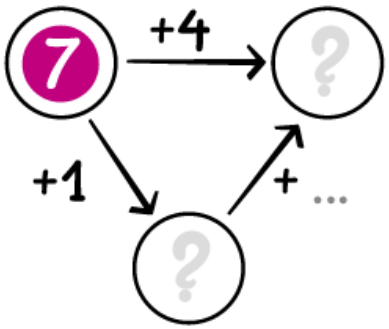

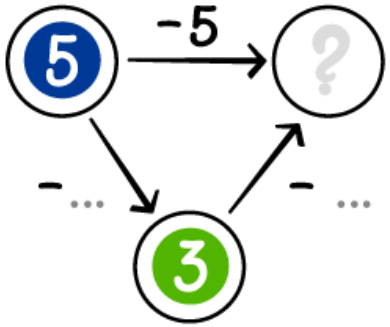

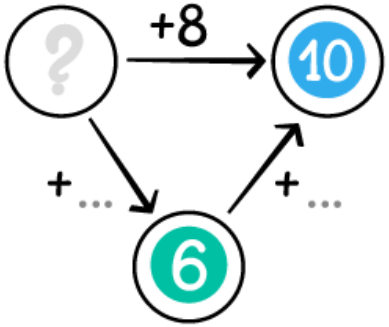

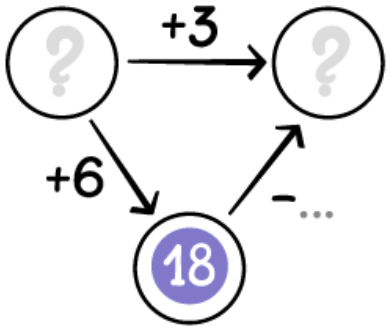

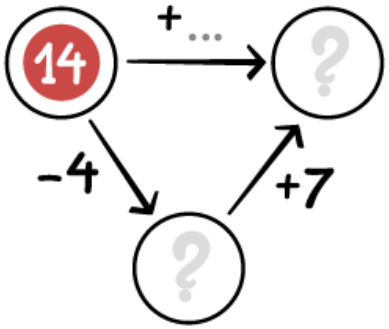

**RESUELVE LOS SIGUIENTES EJERCICIOS**

NOMBRE:

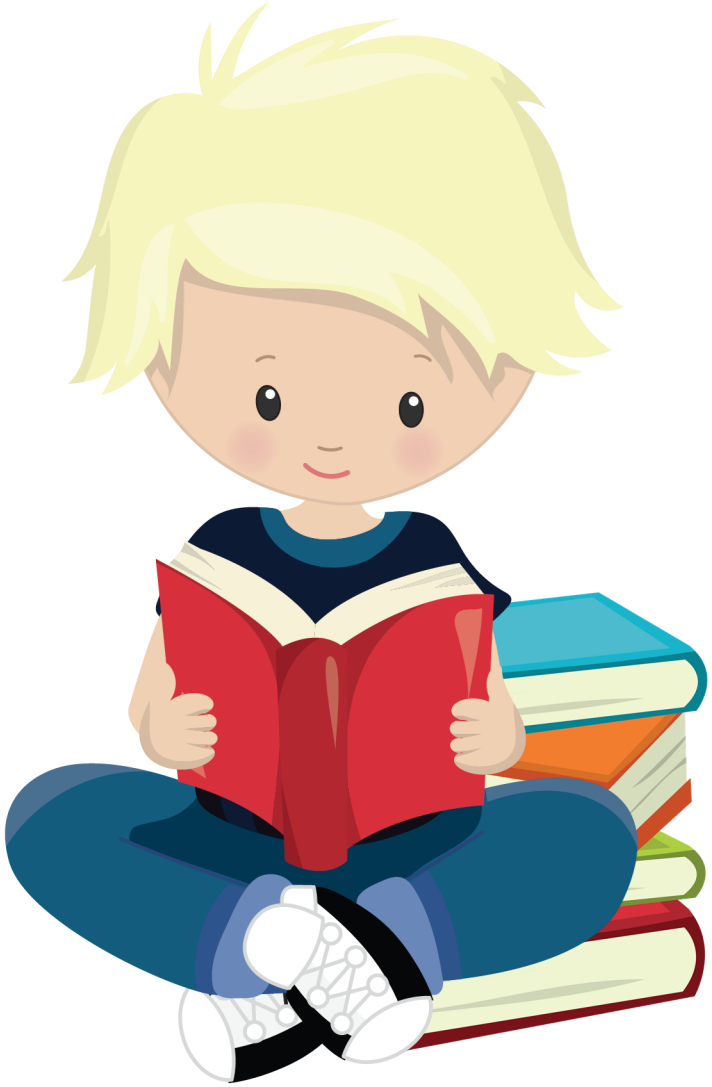

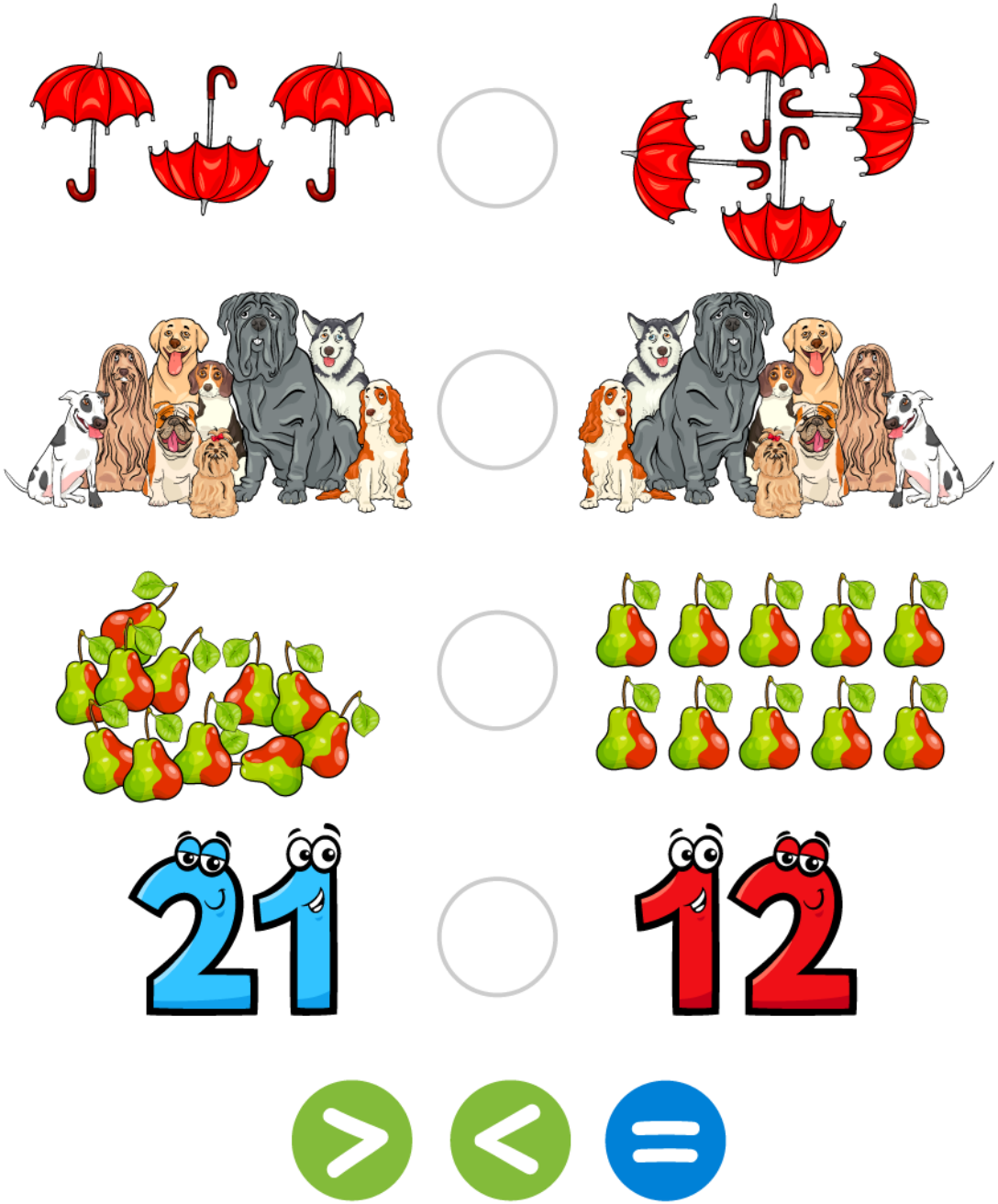

**RESUELVE LOS SIGUIENTES EJERCICIOS**

NOMBRE:

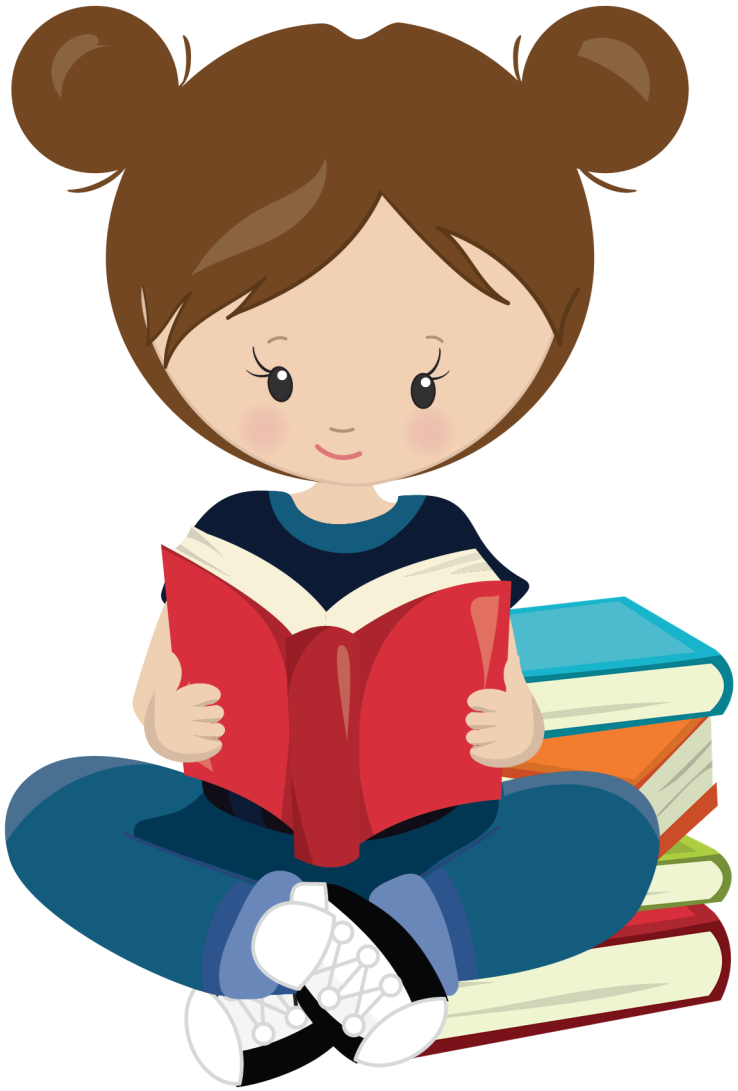

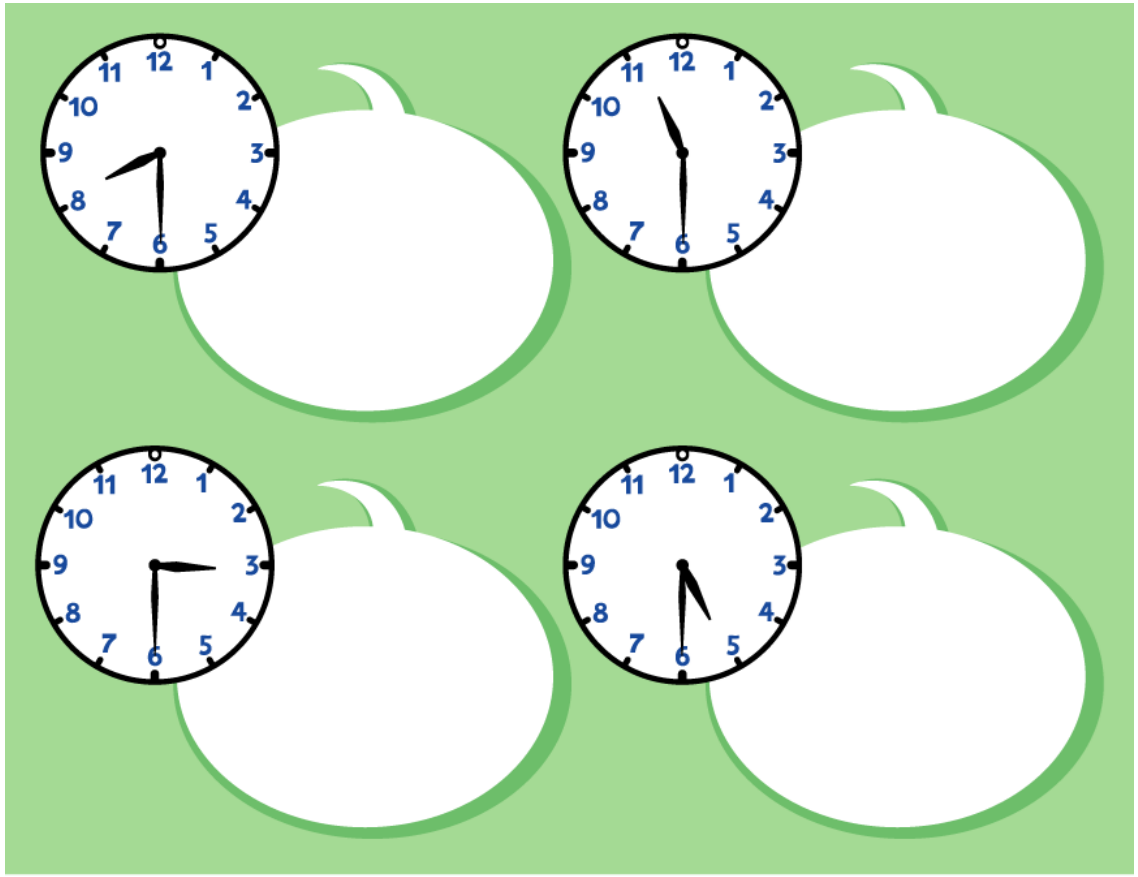

**RESUELVE LOS SIGUIENTES EJERCICIOS**

2:30 11:30 6:30 8:30

9:30 12:30 5:30 1:30

3:30 4:30 10:30 7:30

NOMBRE:

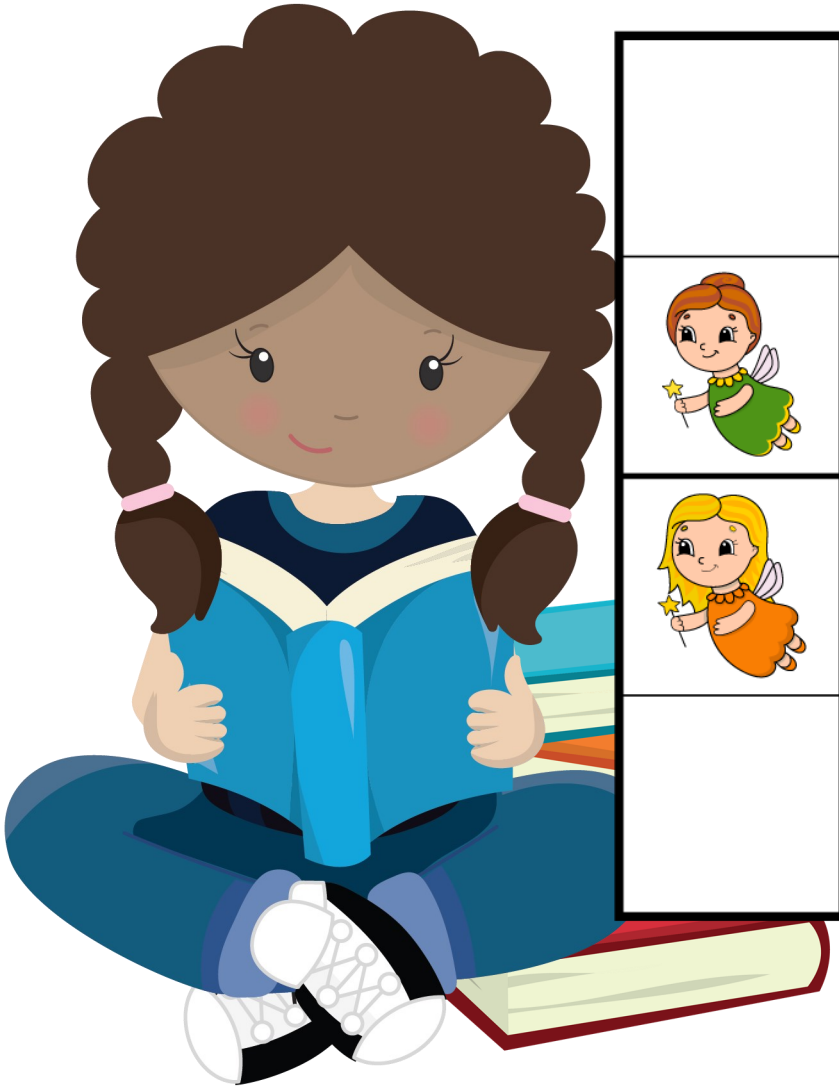

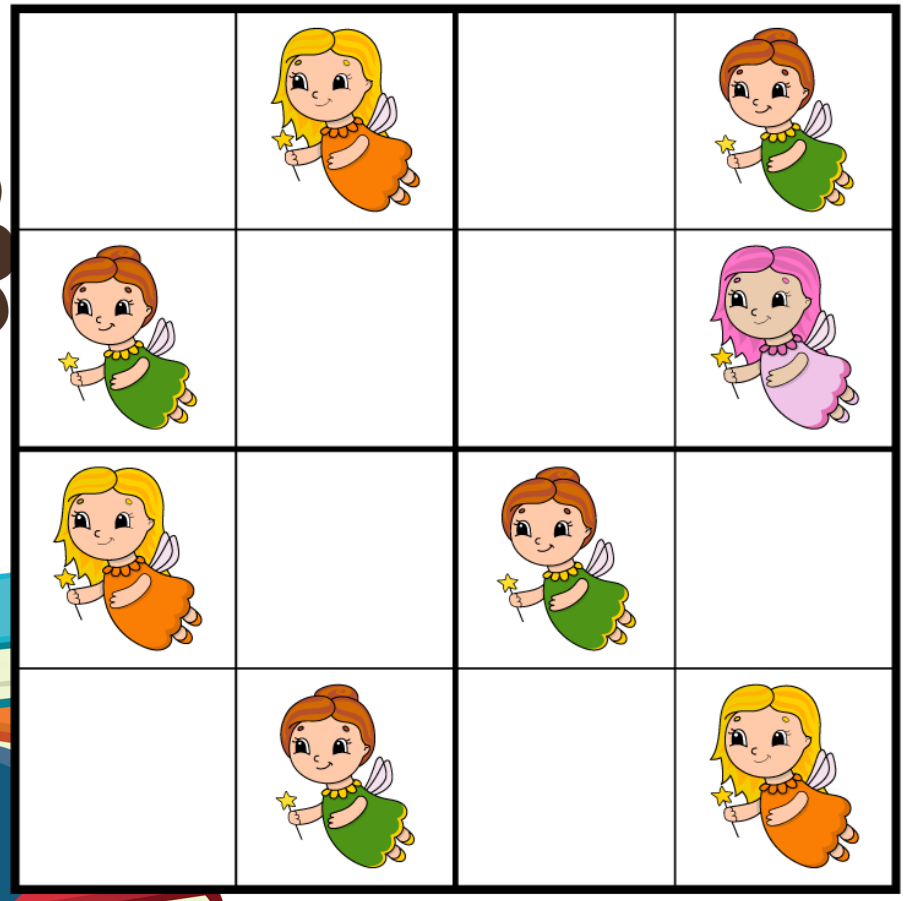

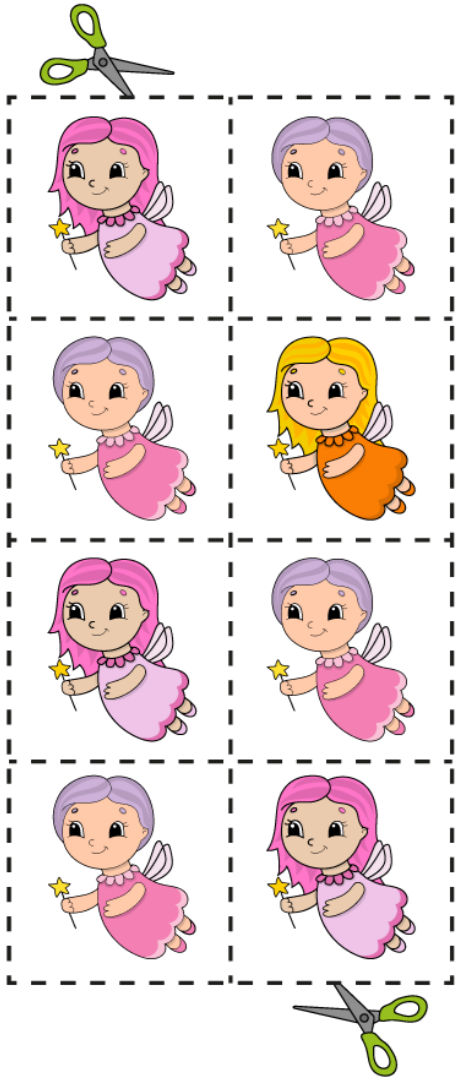

**RESUELVE EL SIGUIENTE SUDOKU**

NOMBRE:

**1.**

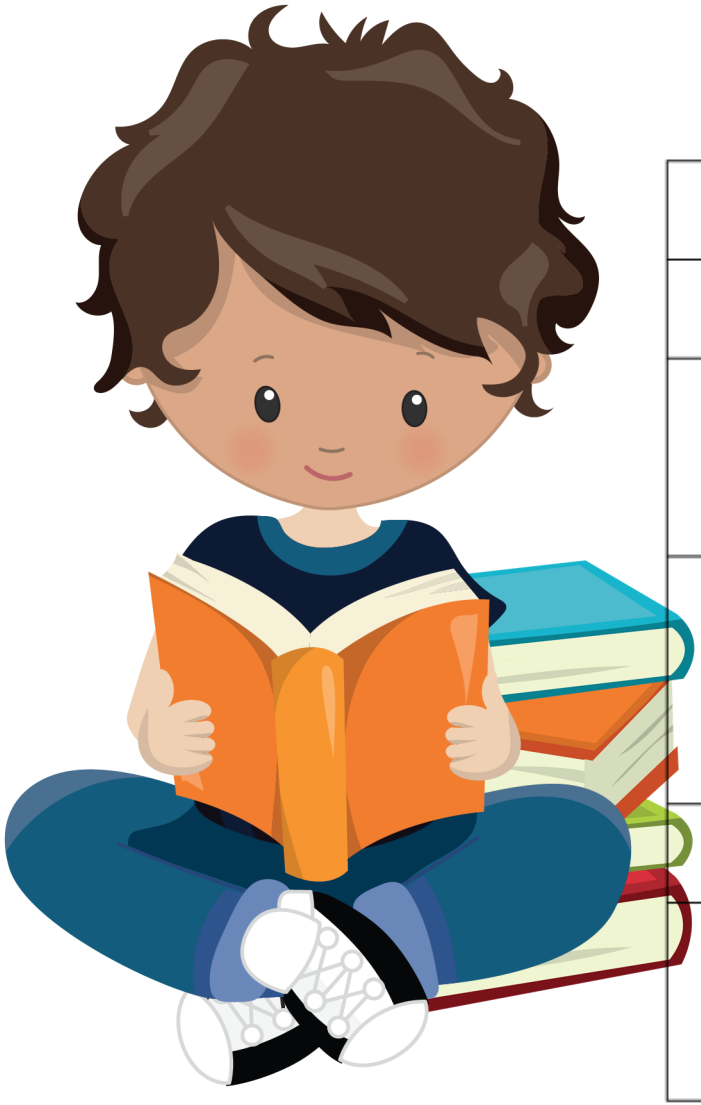

**AYUDA AL ERIZO A LLEGAR A LA CESTA**

**2.**

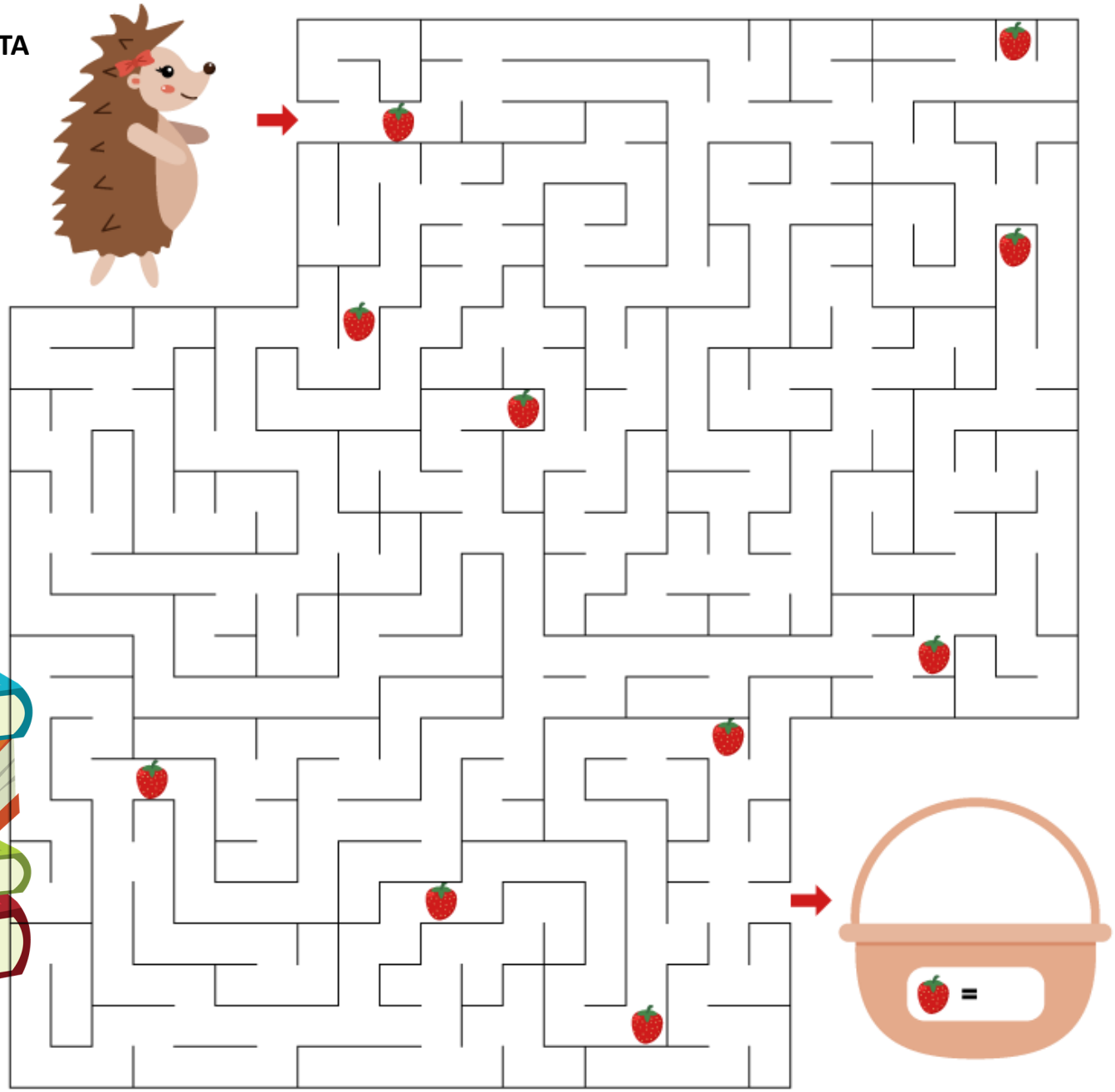

**SUMAS LAS FRESAS**

NOMBRE:

# CREDITOS

Candy Class
candyclass.com

Printables & Clipart!
Chapulines
collection

Prettygrafik

freepik

Alina Veja Design

Font Meme

# DISEÑADO POR

ChannelKIDS
innovando en un clic